

Series: 1WXYZ

SET-1



प्रश्न-पत्र कोड Q.P. Code 64/1/1

•				
र्राल न.				
Roll No.				

परीक्षार्थी प्रश्न-पत्र कोड को उत्तर-पुस्तिका के मुख-पृष्ठ पर अवश्य लिखें।

Candidates must write the Q.P. Code on the title page of the answer-book.

नोट/NOTE:

- कृपया जाँच कर लें कि इस प्रश्न-पत्र में मुद्रित पृष्ठ 23 (2 मानचित्र सहित) हैं ।
- कृपया जाँच कर लें कि इस प्रश्न-पत्र में 30 प्रश्न हैं।
- प्रश्न-पत्र में दाहिने हाथ की ओर दिए गए प्रश्न-पत्र कोड को परीक्षार्थी उत्तर-पुस्तिका के मुख-पृष्ठ पर लिखें।
- कृपया प्रश्न का उत्तर लिखना शुरू करने से पहले, उत्तर-पुस्तिका में यथा स्थान पर प्रश्न का क्रमांक अवश्य लिखें।
- इस प्रश्न-पत्र को पढ़ने के लिए 15 मिनट का समय दिया गया है। प्रश्न-पत्र का वितरण पूर्वाह्न में 10.15 बजे किया जाएगा। 10.15 बजे से 10.30 बजे तक परीक्षार्थी केवल प्रश्न-पत्र को पढ़ेंगे और इस अविध के दौरान वे उत्तर-पुस्तिका पर कोई उत्तर नहीं लिखेंगे।
- Please check that this question paper contains 23 printed pages (Including 2 Maps).
- Please check that this question paper contains **30** questions.
- Q.P. Code given on the right hand side of the question paper should be written on the title page of the answer-book by the candidate.
- Please write down the serial number of the question in the answer-book at the given place before attempting it.
- 15 minute time has been allotted to read this question paper. The question paper will be distributed at 10.15 a.m. From 10.15 a.m. to 10.30 a.m., the candidates will read the question paper only and will not write any answer on the answer-book during this period.

भूगोल (सैद्धान्तिक) GEOGRAPHY (Theory)

निर्धारित समय: 3 घण्टे अधिकतम अंक : 70

Time allowed: 3 hours Maximum Marks: 70



सामान्य निर्देश :

निम्नलिखित निर्देशों को ध्यानपूर्वक पढ़िए और उनका पालन कीजिए :

- (i) इस प्रश्न-पत्र में कुल 30 प्रश्न हैं। **सभी** प्रश्न **अनिवार्य** हैं।
- (ii) प्रश्न-पत्र **पाँच** खण्डों में विभाजित है **खण्ड-क**, **ख, ग, घ** एवं **ङ**।
- (iii) **खण्ड क** : प्रश्न संख्या 1 से 17 तक बहुविकल्पीय प्रकार के प्रश्न हैं। प्रत्येक प्रश्न 1 अंक का है।
- (iv) **खण्ड ख** : प्रश्न संख्या 18 एवं 19 स्रोत–आधारित प्रश्न हैं। प्रत्येक प्रश्न 3 अंकों का है।
- (v) **खण्ड ग** : प्रश्न संख्या 20 से 23 तक लघु-उत्तरीय प्रकार के प्रश्न हैं । प्रत्येक प्रश्न 3 अंकों का है । इन प्रश्नों का उत्तर 80 से 100 शब्दों में लिखा जाना चाहिए ।
- (vi) **खण्ड घ** : प्रश्न संख्या 24 से 28 तक दीर्घ-उत्तरीय प्रकार के प्रश्न हैं । प्रत्येक प्रश्न 5 अंकों का है । इन प्रश्नों का उत्तर 120 से 150 शब्दों में लिखा जाना चाहिए ।
- (vii) **खण्ड ङ** : प्रश्न संख्या **29** व **30** मानचित्र आधारित प्रश्न हैं। प्रत्येक प्रश्न **5** अंकों का है।
- (viii) इसके अतिरिक्त, ध्यान दें कि दृष्टिबाधित परीक्षार्थियों के लिए चित्र तथा मानचित्र आदि आधारित प्रश्नों के स्थान पर एक अन्य प्रश्न दिया गया है। इन प्रश्नों के उत्तर केवल दृष्टिबाधित परीक्षार्थी ही लिखें।
- (ix) प्रश्न-पत्र में समप्र विकल्प नहीं दिया गया है। यद्यपि, खण्ड-क के अतिरिक्त अन्य खण्डों के कुछ प्रश्नों में आंतरिक विकल्प का चयन दिया गया है।

खण्ड - क

प्रश्न संख्या 1 से 17 बहुविकल्पीय प्रकार के प्रश्न हैं।

 $(17 \times 1 = 17)$

1. नीचे दो कथन दिए गए हैं । ये अभिकथन (A) और कारण (R) हैं । दोनों कथनों को ध्यानपूर्वक पढ़िए और सही विकल्प का चयन कीजिए । 1

अभिकथन (A) : सभी विनिर्माण उद्योग कच्चे माल के साथ जुड़े हुए हैं।

कारण (R) : संसाधन मनुष्य के जीवित रहने के लिए आवश्यक हैं।

विकल्प:

- (A) दोनों (A) तथा (R) सही हैं और (R), (A) की सही व्याख्या है।
- (B) दोनों (A) तथा (R) सही हैं, लेकिन (R), (A) की सही व्याख्या नहीं है।
- (C) (A) सही है, लेकिन (R) गलत है।
- (D) (A) गलत है, लेकिन (R) सही है।

64/1/1 Page 2 ~



General Instructions:

Read the following instructions carefully and follow them:

- (i) This question paper contains **30** questions. **All** questions are compulsory.
- (ii) Question paper is divided into **five** Sections **Section A, B, C, D** and **E.**
- (iii) Section A Question Nos. 1 to 17 are Multiple Choice (MCQ) type questions. Each question carries 1 mark.
- (iv) Section B Question Nos. 18 and 19 are Source based questions. Each question carries 3 marks.
- (v) Section C Question Nos. 20 to 23 are Short Answer (SA) type questions. Each question carries 3 marks. Answer to these questions shall be written in 80 to 100 words.
- (vi) Section **D** Question Nos. **24** to **28** are Long Answer (LA) type questions. Each question carries **5** marks. Answer to these questions shall be written in **120** to **150** words.
- (vii) Section E Question Nos. 29 & 30 are Map based questions. Each question carries 5 marks.
- (viii) In addition to this, NOTE that a separate question has been provided for Visually Impaired Candidates in lieu of questions having visual inputs, map etc. Such questions are to be attempted by Visually Impaired Candidates only.
- (ix) There is no overall choice given in the question paper. However, an internal choice has been provided in a few questions in all sections other than Section A.

SECTION - A

Question Nos. 1 to 17 are Multiple Choice Type Questions. $(17 \times 1 = 17)$

Two statements are given below. They are Assertion (A) and Reason (R).
 Read both the statements carefully and choose the correct option:

Assertion (A): All manufacturing industries are associated with raw materials.

Reason (R): Resources are essential for human survival.

Options:

- (A) Both (A) and (R) are true and (R) is the correct explanation of (A).
- (B) Both (A) and (R) are true, but (R) is not the correct explanation of (A).
- (C) (A) is correct, but (R) is incorrect.
- (D) (A) is incorrect, but (R) is correct.



64/1	/1]	Page	4 ~						
	(C)	जोधपुर	(D)	गंगानगर						
	(A)	जैसलमेर	(B)	बाड़मेर						
7.		थान नहर के प्रथम चरण के निर्माण के जिले		_	1					
		iv, ii, i और iii		iv, ii, iii और i						
	` '	ii, iv, iii और i		ii, iv, i और iii						
	विकर	_								
	iii.	कयाली	iv.	मंगलूरु						
	i.	मुंबई	ii.	कोच्च ·						
	कीजि	ए और सही विकल्प का चयन कीजिए।			1					
6.			तर दिशा	में उनकी अवस्थितियों के आधार पर व्यवस्थित						
	(C)	आंत्रपो पत्तन	(D)	पैकेट स्टेशन						
		विस्तृत पत्तन		बाह्य (आउट) पत्तन						
		के रूप में जाना जाता है।			1					
5.		_	पहले वि	वेभिन्न देशों से लाई जाती हैं। इस प्रकार के पत्तन						
		iii, iv, ii और i		iii, iv, i और ii						
		iv, iii, ii और i		iv, iii, i और ii						
	विकर	_								
	_	अदन	iv.	मुंबई	1					
	i.	बीजिंग	ii.	टोक्यो						
		ए और सही विकल्प का चयन कीजिए।								
4.	एशिया के निम्नलिखित वायुपत्तनों को उनकी अवस्थितियों के आधार पर पश्चिम से पूर्व व्यवस्थित									
	(D)	यह समाज के सभी लोगों की सेवा से संबं	धित है	l						
		यह अनुसंधान एवं विकास से संबंधित है								
	(B)	यह कच्चे माल को तैयार उत्पाद में बदलव		n मूल्य में वृद्धि करने से संबंधित है।						
	(A)	विकास के लिए यह खनिजों को निकालन								
3.	निम्नी	लेखित में से चतुर्थक क्रियाकलाप की प्रमुर			1					
	, ,	केवल i, iii और iv सही हैं।	` '	केवल i, ii और iii सही हैं ।						
		केवल ii, iii और iv सही हैं।								
	विकर									
	iv.	खनिजों की खोज की कई अवस्थाएँ हैं।								
	iii.	खनन का वास्तविक विकास औद्योगिक	क्रांति के	पश्चात हुआ।						
	ii.	सभी विकसित देश अपने विकास के लिए	ए अधिक	5 खनिजों को निकालते हैं ।						
	i. प्राचीनकाल में खनिजों का उपयोग औज़ार तथा हथियार बनाने के लिए किया जाता था।									
2.	निम्न	निम्नलिखित में से कौन से खनन से सम्बन्धित कथन सही हैं ? सही विकल्प चुनिए ।								



64/	1/1		Page 8	5 ~ P.J	Γ. Ο .			
7.	Ide: (A) (C)	ntify the district of first phase Jaisalmer Jodhpur	e of con (B) (D)	struction of Rajasthan canal. Barmer Ganganagar	1			
	Op t (A) (C)	t ions : ii, iv, iii and i iv, ii, i and iii	(B) (D)	ii, iv, i and iii iv, ii, iii and i				
6.	as p i. iii.	oer their locations and choose Mumbai Kayali		ndia from south to north direction rect option : Kochchi Mangaluru	1			
5.	port (A)	e exported items by a port is for the items to be a port in the interest of the export	(B)	ught from different countries. This Outports Packet Station	1			
	1. iii. Op t (A) (C)	Beijing Aden tions: iv, iii, ii and i iii, iv, ii and i	ii. iv. (B) (D)	Tokyo Mumbai iv, iii, i and ii iii, iv, i and ii	1			
4.	loca	tions and choose the correct of	the peo of Asia option:	ople of society. a from west to east as per their				
3.	(A) (B)	It is associated with extract It is confined to increase products.	tion of r	ue of raw materials into finished	1			
	iv. Op ((A) (C)	There are many stages in the tions:	t. (B)	Only i, ii and iv are correct. Only i, ii and iii are correct.				
	ii. iii.	development.		racting more minerals for their ning began with the industrial				
2.	Which of the following statements are correct related to mining? Choose the correct option: i. In ancient times minerals were used to make tools and weapons.							



8.	निम्न	लेखित में से गैस अथ	ॉरिटी ऑफ इंडिया लि	मिटेड ((गेल) के मुख्य उद्देश्य की पहचान कीजिए ।	1			
	(A)	अपने डिपो में प्राकृ	तेक गैस का परिवहन	एवं संच	य करना ।				
	(B)	गैस का प्रसंस्करण ३	और विभिन्न राज्यों को	ो आवंट	न करना ।				
	(C)	प्राकृतिक गैस का प	रिवहन, प्रसंस्करण औ	ौर विपण	गन करना ।				
	(D)	अधिक लाभ के लि	ए भंडारित प्राकृतिक गै	ौस की	बिक्री करना ।				
9.	_			और क	गरण (R) हैं । दोनों कथनों को ध्यानपूर्वक पढ़िए				
	_	प्रही विकल्प का चयन				1			
	अभि		• •		परिवहन एक महत्त्वपूर्ण भूमिका निभाता है।				
	कारण	ा (R) : भारत	के पश्चिम तट की अप	गेक्षा पूर्व	ितट पर अधिक पत्तन हैं।				
	विकर	त्प:							
	(A)	दोनों (A) तथा (R) सही हैं और $(\mathrm{R}),(\mathrm{A})$ की सही व्याख्या है ।							
	(B)	दोनों (A) तथा (R)	सही हैं, लेकिन (R)	, (A) ব	ति सही व्याख्या नहीं है ।				
	(C)	(A) सही है, लेकिन (R) गलत है।							
	(D)	(A) गलत है, लेकि	न (R) सही है।						
10.	'स्वच	छ भारत मिशन' के व	अभारत मिशन' के बारे में निम्नलिखित तथ्यों को ध्यानपूर्वक पढ़िए और सही विकल्प का चयन						
	कीजि	जेए।							
	i.	यह शहरों के नवीक	रण मिशन का हिस्सा	है ।					
	ii.	इसका शुभारंभ भारत	त सरकार ने किया।						
	iii.	यह शहरी क्षेत्र में हरियाली को बढ़ाने से संबंधित है ।							
	iv.	. इसका उद्देश्य शहरी झुग्गी बस्तियों (slums) में जीवन की गुणवत्ता में सुधार करना है।							
	विकर	त्य:							
	(A)	केवल i, ii और iii	i सही हैं ।	(B)	केवल ii, iii और iv सही हैं।				
	(C)	केवल i, ii और iv	र सही हैं ।	(D)	केवल i, iii और iv सही हैं।				
11.	निम्नी	लेखित में से ध्वनि के	माप की इकाई की पह	हचान र्व	जेजिए ।	1			
	(A)	कण प्रति सौ		(B)	डेसीबल				
	(C)	कण प्रति हजार		(D)	नैनोमीटर				
12.	निम्ना	लेखित क्षेत्र और उनवं	ठी विशेषता से संबंधि त	न सही स्	<u> </u> ुमेलित युग्म का चयन कीजिए ।	1			
		(क्षेत्र)	(विशेषताएँ)						
	(A)	झाबुआ जिला 🗀	भील जनजाति						
	(B)	दौराला मेरठ 🕒	गद्दी जनजाति						
	(C)	भरमौर तहसील 🗕	जीर्ण-शीर्ण घर						
	(D)	धारावी मुंबई 🛭 🗕	भौमजल प्रदूषण						
64/1	/1		F	age (6 ~				



8.		ntify the main objective of Gas Aut following :	hority of India Limited (GAIL) from	1						
	(A)									
	(B)	•								
	(C)	To transport, process and market r								
	(D)	To sale, stored natural gas for gre								
	` /	, ,	•							
9.	Two	statements are given below. They	are Assertion (A) and Reason (R).							
		d both the statements carefully and	— ————————————————————————————————————	1						
	Ass		plays an important role in the							
	ъ	international trade of India.								
		son (R) : The east coast of India h	as more ports than its west coast.							
	_	ions:	·							
	(A)	Both (A) and (B) are true and (B)	• • • • • • • • • • • • • • • • • • • •							
	(B)		is not the correct explanation of (A).							
	(C) (D)									
	(D)	(A) is incorrect, but (R) is correct.								
10.	Rea	Read the following facts about 'Swachh Bharat Mission' carefully and								
	choo	choose the correct option:								
	i.	It is a part of urban renewable m	ssion.							
	ii.	It is launched by Government of I	ndia.							
	iii.	iii. It is associated with improving greenery in urban areas.								
	iv.									
	-	cions:	0.1							
	(A)	Only i, ii and iii are correct. (B)	•							
	(C)	Only i, ii and iv are correct. (D)	Only i, iii and iv are correct.							
11.	Ider	ntify the unit to measure sound from	n the following:	1						
	(A)	Particles per hundred (B)	Decibel							
	(C)	Particles per thousand (D)	Nanometer							
12.	Cho	ose the correctly matched pair of a	areas and their characteristics from							
	the	following:		1						
		(Areas) (Charac	teristics)							
	(A)	Jhabua District - Bhil Tri	be							
	(B)	(B) Daurala Meerut - Gaddi Tribe								
	(C)	(C) Bharmaur Tehsil - Dilapidated Houses								
	(D)	Dharavi Mumbai - Ground	water Pollution							
64/1	./1	Page	7 ~ P.T	. O.						



i. स्थानांतरित कृषिजिनत क्षेत्र ii. तटीय मैदान iii. क्षरित चरागाह iv. भाबर क्षेत्र किकल्प :	13.		िनम्नकोटि त्प का चयन	• (कृषि	के अयोग्य हुई हैं।" कथन से सम्बन्धित सही	1			
स्किल्प : (A) केवल ii				•	ii.	तटीय मैदान				
(A) केवल ii (B) दोनों ii तथा iv (C) केवल iii (D) दोनों i तथा iii 14. रिक्त स्थान की पूर्ति के लिए सही विकल्प का चयन कीजिए : अनुमान है कि 2050 तक विश्व की जनसंख्या शहरी क्षेत्रों में रहेगी । 1 (A) एक चौथाई (B) आधी (C) दो तिहाई (D) तीन चौथाई (D) तीन चौथां तीतियों द्वारा (D) तीन चौथां (D) तीन चौथां तीतियों द्वारा (D) तीन चौथां तीतियों द्वारा (D) तीन चौथां तीतियों द्वारा (D) तथां तीन के अपानतर तो दर्शांता है ? 1 तीन्विलिखत में से सोन सा अंक मानव विकास सूचकांक के मध्यम श्रणी के सीमान्तर को दर्शांता है ?		iii.	क्षरित चर	गगह	iv.	भाबर क्षेत्र				
(C) केवल iii (D) दोनों i तथा iii 14. रिक्त स्थान की पूर्ति के लिए सही विकल्प का चयन कीजिए : अनुमान है कि 2050 तक विश्व की जनसंख्या शहरी क्षेत्रों में रहेगी । (A) एक चौथाई (B) आधी (C) दो तिहाई (D) तीन चौथाई निम्निलिखत तालिका और अनुच्छेद को पढ़िए और प्रश्न 15 से 17 का उत्तर लिखिए ।		विकर	त्प :							
14. रिक्त स्थान की पूर्ति के लिए सही विकल्प का चयन कीजिए : अनुमान है कि 2050 तक विश्व की जनसंख्या शहरी क्षेत्रों में रहेगी । (A) एक चौथाई (B) आधी (C) दो तिहाई (D) तीन चौथाई निम्निलिखत तालिका और अनुच्छेद को पिढ्ए और प्रश्न 15 से 17 का उत्तर लिखिए । मानव विकास की अंतर्राष्ट्रीय तुलनाएँ मानव विकास का स्तर मानव विकास सूचकांक का स्कोर अति उच्च 0.800 से ऊपर उच्च 0.700 से 0.799 के बीच मध्यम 0.550 से 0.699 के बीच निम्न 0.549 से नीच उच्च मानव विकास वाले देशों की शिक्षा और स्वास्थ्य सेवाओं को उपलब्ध कराना प्राथमिकता है । वे सामाजिक खंड में बहुत निवेश कर रहे हैं । लोगों और सुशासन में उच्चतर निवेश ने इस वर्ग के देशों को अन्य देशों से सर्वथा अलग कर दिया है । मानव विकास के मध्यम स्तर वाले अधिकांश देशों का विकास द्वितीय विश्व युद्ध के बाद की अवधि में हुआ है । इनमें से अनेक देश अधिक लोकोन्मुखी नीतियों को अपनाकर तथा सामाजिक भेदभाव को दूर करके तेजी से अपने मानव विकास स्कोर में सुधार कर रहे हैं । 15. उच्च मानव विकास वाले देशों के साथ सबसे महत्वपूर्ण कारक लागू होता है । 1 (A) सामाजिक क्षेत्रक में अधिकतम निवेश (B) सेवा क्षेत्रक में अधिकतम निवेश (C) औद्योगिक विकास में अधिकतम निवेश (D) कृषि विकास में अधिकतम निवेश (C) आधिंक तंत्र आधारित नीतियों द्वारा (D) समाज आधारित नीतियों द्वारा (C) आर्थिक तंत्र आधारित नीतियों द्वारा (D) समाज आधारित नीतियों द्वारा (E) समाज को स्वार्य के सीमान्तर को दर्शाता है ? 1 समाज अधिकत नीतियों द्वारा (E) समाज आधारित नीतियों द्वारा (E) समाज को स्वर्य स्वर्व के सीमान्तर को दर्शाता है ? 1 समाज सित सीवयों को समाज विकास सूचकांक के मध्यम श्रेणी के सीमान्तर को दर्शाता है ? 1 समाज सीवयों द्वारा (E) समाज सीवयों को स्वर्य सित सीवयों को स्वर्य सित सीवय		(A)	केवल ii		(B)	दोनों ii तथा iv				
अनुमान है कि 2050 तक विश्व की जनसंख्या शहरी क्षेत्रों में रहेगी ।		(C)	केवल iii	Ĺ	(D)	दोनों i तथा iii				
(A) एक चौथाई (B) आधी (C) दो तिहाई (D) तीन चौथाई निम्निलिखित तालिका और अनुच्छेद को पिढ़ए और प्रश्न 15 से 17 का उत्तर लिखिए । ### ###############################	14.	रिक्त	स्थान की प्	पूर्ति के लिए सही विकल्प का चय	ान की	जेए:				
(C) दो तिहाई (D) तीन चौथाई तिम्निलिखित तालिका और अनुच्छेद को पढ़िए और प्रश्न 15 से 17 का उत्तर लिखिए। मानव विकास की अंतर्राष्ट्रीय वुलनाएँ मानव विकास का स्तर मानव विकास संवर्ग मानव विकास का स्तर मानव विकास सूचकांक का स्कोर		अनुम	ान है कि 2	050 तक विश्व की $___$	_ जनसंर	<u>ब्या शहरी क्षेत्रों में रहेगी ।</u>	1			
निम्नलिखित तालिका और अनुच्छेद को पढ़िए और प्रश्न 15 से 17 का उत्तर लिखिए । ## मानव विकास की अंतर्राष्ट्रीय तुलनाएँ ## मानव विकास का स्तर मानव विकास सूचकांक का स्कोर अति उच्च 0.800 से ऊपर उच्च 0.700 से 0.799 के बीच मध्यम 0.550 से 0.699 के बीच निम्न 0.549 से नीचे उच्च मानव विकास वाले देशों की शिक्षा और स्वास्थ्य सेवाओं को उपलब्ध कराना प्राथमिकता है । वे सामाजिक खंड में बहुत निवेश कर रहे हैं । लोगों और सुशासन में उच्चतर निवेश ने इस वर्ग के देशों को अन्य देशों से सर्वथा अलग कर दिया है । मानव विकास के मध्यम स्तर वाले अधिकांश देशों का विकास द्वितीय विश्व युद्ध के बाद की अवधि में हुआ है । इनमें से अनेक देश अधिक लोकोन्मुखी नीतियों को अपनाकर तथा सामाजिक भेदभाव को दूर करके तेजी से अपने मानव विकास स्कोर में सुधार कर रहे हैं । 15. उच्च मानव विकास वाले देशों के साथ सबसे महत्त्वपूर्ण कारक लागू होता है । 1 (A) सामाजिक क्षेत्रक में अधिकतम निवेश (B) सेवा क्षेत्रक में अधिकतम निवेश (C) औद्योगिक विकास में अधिकतम निवेश (D) कृषि विकास में अधिकतम निवेश (C) आधीर्यक तंत्र आधारित नीतियों द्वारा (B) पर्यावरण संबंधित नीतियों द्वारा (C) आधिक तंत्र आधारित नीतियों द्वारा (D) समाज आधारित नीतियों द्वारा (E) (D) समाज आधारित नीतियों द्वारा (D) समाज को समाज समाज समाज सम्लेक को सध्यम श्रेणी के सीमान्तर को दर्शां को सम्लेक सम्लेक सम्लेक को सध्यम श्रेणी के सीमान्तर को दर्शां को सम्लेक सम्लेक सम्लेक को स्वार स्वार		(A)	एक चौथ	ाई	(B)	आधी				
मानव विकास की अंतर्राष्ट्रीय तुलनाएँ मानव विकास संवर्ग मानव विकास का स्तर मानव विकास सूचकांक का स्कोर		(C)	दो तिहाई		(D)	तीन चौथाई				
मानव विकास का स्तर मानव विकास सूचकांक का स्कोर अति उच्च 0.800 से ऊपर उच्च 0.700 से 0.799 के बीच मध्यम 0.550 से 0.699 के बीच मध्यम 0.549 से नीचे उच्च मानव विकास वाले देशों की शिक्षा और स्वास्थ्य सेवाओं को उपलब्ध कराना प्राथमिकता है । वे सामाजिक खंड में बहुत निवेश कर रहे हैं । लोगों और सुशासन में उच्चतर निवेश ने इस वर्ग के देशों को अन्य देशों से सर्वथा अलग कर दिया है । मानव विकास के मध्यम स्तर वाले अधिकांश देशों का विकास द्वितीय विश्व युद्ध के बाद की अवधि में हुआ है । इनमें से अनेक देश अधिक लोकोन्मुखी नीतियों को अपनाकर तथा सामाजिक भेदभाव को दूर करके तेजी से अपने मानव विकास स्कोर में सुधार कर रहे हैं । 15. उच्च मानव विकास वाले देशों के साथ सबसे महत्त्वपूर्ण कारक लागू होता है । 1 (A) सामाजिक क्षेत्रक में अधिकतम निवेश (B) सेवा क्षेत्रक में अधिकतम निवेश (C) औद्योगिक विकास में अधिकतम निवेश (D) कृषि विकास में अधिकतम निवेश (D) मानव विकास के मध्यम स्तर वाले देशों में अधिक सुधार लिद्दित होता है । 1 (A) विकास संबंधित नीतियों द्वारा (B) समाज आधारित नीतियों द्वारा (C) आर्थिक तंत्र आधारित नीतियों द्वारा (D) समाज आधारित नीतियों द्वारा (D) (D) समाज आधारित नीतियों द्वारा (D) (D) समाज आधारित नीतियों द्वारा (D)	निम्नि	लेखित	तालिका 3	भौर अनुच्छेद को पढ़िए और प्रश्न	15 से	17 का उत्तर लिखिए।				
मानव विकास का स्तर मानव विकास सूचकांक का स्कोर अति उच्च 0.800 से ऊपर उच्च 0.700 से 0.799 के बीच मध्यम 0.550 से 0.699 के बीच मध्यम 0.550 से 10.699 के बीच मध्यम 0.550 से 10.699 के बीच मिन्न 0.549 से नीचे उच्च मानव विकास वाले देशों की शिक्षा और स्वास्थ्य सेवाओं को उपलब्ध कराना प्राथमिकता है । वे सामाजिक खंड में बहुत निवेश कर रहे हैं । लोगों और सुशासन में उच्चतर निवेश ने इस वर्ग के देशों को अन्य देशों से सर्वथा अलग कर दिया है । मानव विकास के मध्यम स्तर वाले अधिकांश देशों का विकास द्वितीय विश्व युद्ध के बाद की अविध में हुआ है । इनमें से अनेक देश अधिक लोकोन्मुखी नीतियों को अपनाकर तथा सामाजिक भेदभाव को दूर करके तेजी से अपने मानव विकास स्कोर में सुधार कर रहे हैं । 15. उच्च मानव विकास वाले देशों के साथ सबसे महत्त्वपूर्ण कारक लागू होता है ।	मानव विकास की अंतर्राष्ट्रीय तुलनाएँ									
अति उच्च 0.800 से ऊपर	मानव विकास संवर्ग									
उच्च				मानव विकास का स्तर	मानव	व विकास सूचकांक का स्कोर				
मध्यम 0.550 से 0.699 के बीच निम्न 0.549 से नीचे उच्च मानव विकास वाले देशों की शिक्षा और स्वास्थ्य सेवाओं को उपलब्ध कराना प्राथमिकता है । वे सामाजिक खंड में बहुत निवेश कर रहे हैं । लोगों और सुशासन में उच्चतर निवेश ने इस वर्ग के देशों को अन्य देशों से सर्वथा अलग कर दिया है ।				अति उच्च	0.800 से ऊपर					
निम्न 0.549 से नीचे उच्च मानव विकास वाले देशों की शिक्षा और स्वास्थ्य सेवाओं को उपलब्ध कराना प्राथमिकता है । वे सामाजिक खंड में बहुत निवेश कर रहे हैं । लोगों और सुशासन में उच्चतर निवेश ने इस वर्ग के देशों को अन्य देशों से सर्वथा अलग कर दिया है । मानव विकास के मध्यम स्तर वाले अधिकांश देशों का विकास द्वितीय विश्व युद्ध के बाद की अविध में हुआ है । इनमें से अनेक देश अधिक लोकोन्मुखी नीतियों को अपनाकर तथा सामाजिक भेदभाव को दूर करके तेजी से अपने मानव विकास स्कोर में सुधार कर रहे हैं । 15. उच्च मानव विकास वाले देशों के साथ सबसे महत्त्वपूर्ण कारक लागू होता है । 1 (A) सामाजिक क्षेत्रक में अधिकतम निवेश (B) सेवा क्षेत्रक में अधिकतम निवेश (C) औद्योगिक विकास में अधिकतम निवेश (D) कृषि विकास में अधिकतम निवेश (B) मानव विकास के मध्यम स्तर वाले देशों में अधिक सुधार चिह्नित होता है । 1 (A) विकास संबंधित नीतियों द्वारा (B) पर्यावरण संबंधित नीतियों द्वारा (C) आर्थिक तंत्र आधारित नीतियों द्वारा (D) समाज अधारित नीतियों द्वारा (D) समाज अधारित नीतियों द्वारा (D) समाज अधारित नीतियों द्वारा (D) समाज समाज समाज समाज समाज समाज समाज समाज				उच्च						
उच्च मानव विकास वाले देशों की शिक्षा और स्वास्थ्य सेवाओं को उपलब्ध कराना प्राथमिकता है। वे सामाजिक खंड में बहुत निवेश कर रहे हैं। लोगों और सुशासन में उच्चतर निवेश ने इस वर्ग के देशों को अन्य देशों से सर्वथा अलग कर दिया है। मानव विकास के मध्यम स्तर वाले अधिकांश देशों का विकास द्वितीय विश्व युद्ध के बाद की अविध में हुआ है। इनमें से अनेक देश अधिक लोकोन्मुखी नीतियों को अपनाकर तथा सामाजिक भेदभाव को दूर करके तेजी से अपने मानव विकास स्कोर में सुधार कर रहे हैं। 15. उच्च मानव विकास वाले देशों के साथ सबसे महत्त्वपूर्ण कारक लागू होता है। (A) सामाजिक क्षेत्रक में अधिकतम निवेश (B) सेवा क्षेत्रक में अधिकतम निवेश (C) औद्योगिक विकास में अधिकतम निवेश (D) कृषि विकास में अधिकतम निवेश (A) विकास संबंधित नीतियों द्वारा (B) पर्यावरण संबंधित नीतियों द्वारा (C) आर्थिक तंत्र आधारित नीतियों द्वारा (D) समाज आधारित नीतियों द्वारा (D) समाज आधारित नीतियों द्वारा (D) तम्मिलखित में से कौन सा अंक मानव विकास सूचकांक के मध्यम श्रेणी के सीमान्तर को दर्शाता है ? (A) 0.049 (B) 0.099					0					
वे सामाजिक खंड में बहुत निवेश कर रहे हैं । लोगों और सुशासन में उच्चतर निवेश ने इस वर्ग के देशों को अन्य देशों से सर्वथा अलग कर दिया है ।										
अन्य देशों से सर्वथा अलग कर दिया है ।		•								
मानव विकास के मध्यम स्तर वाले अधिकांश देशों का विकास द्वितीय विश्व युद्ध के बाद की अविध में हुआ है। इनमें से अनेक देश अधिक लोकोन्मुखी नीतियों को अपनाकर तथा सामाजिक भेदभाव को दूर करके तेजी से अपने मानव विकास स्कोर में सुधार कर रहे हैं। 15. उच्च मानव विकास वाले देशों के साथ सबसे महत्त्वपूर्ण कारक लागू होता है। (A) सामाजिक क्षेत्रक में अधिकतम निवेश (B) सेवा क्षेत्रक में अधिकतम निवेश (C) औद्योगिक विकास में अधिकतम निवेश (D) कृषि विकास में अधिकतम निवेश 16. मानव विकास के मध्यम स्तर वाले देशों में अधिक सुधार चिद्धित होता है। (A) विकास संबंधित नीतियों द्वारा (B) पर्यावरण संबंधित नीतियों द्वारा (C) आर्थिक तंत्र आधारित नीतियों द्वारा (D) समाज आधारित नीतियों द्वारा 17. निम्निलिखित में से कौन सा अंक मानव विकास सूचकांक के मध्यम श्रेणी के सीमान्तर को दर्शाता है ? (A) 0.049 (B) 0.099				•	गो और	सुशासन में उच्चतर निवेश ने इस वर्ग के देशों को				
अविध में हुआ है । इनमें से अनेक देश अधिक लोकोन्मुखी नीतियों को अपनाकर तथा सामाजिक भेदभाव को दूर करके तेजी से अपने मानव विकास स्कोर में सुधार कर रहे हैं । 15. उच्च मानव विकास वाले देशों के साथ सबसे महत्त्वपूर्ण कारक लागू होता है । (A) सामाजिक क्षेत्रक में अधिकतम निवेश (B) सेवा क्षेत्रक में अधिकतम निवेश (C) औद्योगिक विकास में अधिकतम निवेश (D) कृषि विकास में अधिकतम निवेश 16. मानव विकास के मध्यम स्तर वाले देशों में अधिक सुधार चिह्नित होता है । (A) विकास संबंधित नीतियों द्वारा (B) पर्यावरण संबंधित नीतियों द्वारा (C) आर्थिक तंत्र आधारित नीतियों द्वारा (D) समाज आधारित नीतियों द्वारा 17. निम्नलिखित में से कौन सा अंक मानव विकास सूचकांक के मध्यम श्रेणी के सीमान्तर को दर्शाता है ? (A) 0.049 (B) 0.099		J , ,			कांश है	देशों का विकास दितीय विश्व यद्ध के बाद की				
को दूर करके तेजी से अपने मानव विकास स्कोर में सुधार कर रहे हैं । 15. उच्च मानव विकास वाले देशों के साथ सबसे महत्त्वपूर्ण कारक लागू होता है । (A) सामाजिक क्षेत्रक में अधिकतम निवेश (B) सेवा क्षेत्रक में अधिकतम निवेश (C) औद्योगिक विकास में अधिकतम निवेश (D) कृषि विकास में अधिकतम निवेश 16. मानव विकास के मध्यम स्तर वाले देशों में अधिक सुधार चिह्नित होता है । (A) विकास संबंधित नीतियों द्वारा (B) पर्यावरण संबंधित नीतियों द्वारा (C) आर्थिक तंत्र आधारित नीतियों द्वारा (D) समाज आधारित नीतियों द्वारा 17. निम्निलिखित में से कौन सा अंक मानव विकास सूचकांक के मध्यम श्रेणी के सीमान्तर को दर्शाता है ? (A) 0.049 (B) 0.099		अवधि				•				
15. उच्च मानव विकास वाले देशों के साथ सबसे महत्त्वपूर्ण कारक लागू होता है । (A) सामाजिक क्षेत्रक में अधिकतम निवेश (B) सेवा क्षेत्रक में अधिकतम निवेश (C) औद्योगिक विकास में अधिकतम निवेश (D) कृषि विकास में अधिकतम निवेश 16. मानव विकास के मध्यम स्तर वाले देशों में अधिक सुधार चिह्नित होता है । (A) विकास संबंधित नीतियों द्वारा (B) पर्यावरण संबंधित नीतियों द्वारा (C) आर्थिक तंत्र आधारित नीतियों द्वारा (D) समाज आधारित नीतियों द्वारा 17. निम्नलिखित में से कौन सा अंक मानव विकास सूचकांक के मध्यम श्रेणी के सीमान्तर को दर्शाता है ? (A) 0.049 (B) 0.099					_					
(A) सामाजिक क्षेत्रक में अधिकतम निवेश (B) सेवा क्षेत्रक में अधिकतम निवेश (C) औद्योगिक विकास में अधिकतम निवेश (D) कृषि विकास में अधिकतम निवेश 16. मानव विकास के मध्यम स्तर वाले देशों में अधिक सुधार	15.	•	`		_		1			
 (A) विकास संबंधित नीतियों द्वारा (B) पर्यावरण संबंधित नीतियों द्वारा (C) आर्थिक तंत्र आधारित नीतियों द्वारा (D) समाज आधारित नीतियों द्वारा 17. निम्निलिखित में से कौन सा अंक मानव विकास सूचकांक के मध्यम श्रेणी के सीमान्तर को दर्शाता है ? (A) 0.049 (B) 0.099 		(A)	सामाजिक	5 क्षेत्रक में अधिकतम निवेश	(B)	सेवा क्षेत्रक में अधिकतम निवेश				
(A) 0.049 (B) 0.099	16.	(A)	विकास स	वंधित नीतियों द्वारा	(B)	पर्यावरण संबंधित नीतियों द्वारा	1			
	17.	निम्न	लेखित में र	ने कौन सा अंक मानव विकास सृ	चकांक	के मध्यम श्रेणी के सीमान्तर को दर्शाता है ?	1			
(C) 0.149 (D) 0.199					` '					
		(C)	0.149		(D)	0.199				

Page 8

64/1/1



13.					r agriculture by human activities."	
	i.		correct option relate ng cultivation area	ii.	statement : Coastal plains	
	iii.		ded pastures	iv.	Bhabar areas	1
		ions :		(D)	- D	
	(A) (C)	Only i		(B) (D)	Both ii and iv Both i and iii	
1.4	` /	·		` /		
14.			correct option to fill			4
	-				ted to live in urban areas is	1
	(A) (C)	One for Two th		(B) (D)	Half Three fourth	
	(0)	1 WO II	iiru	(D)	i firee fourtif	
]	Read	the foll	owing table & passa	ge and a	answer Question Nos. 15 to 17:	
		Inte	_		Human Development	
			Human Devel			
			Level of Human	Scor	e in Development	
			Development Very High		above 0.800	
			High	hotavo	en 0.700 up to 0.799	
			Medium		een 0.550 up to 0.699	
			Low	Detwe	below 0.549	
		_	~	_	level of human development is They are investing more in social	
	-	_			in people and good governance has	
			up of countries apar			
		_			development have emerged in the	
					Iany of these countries have been	
	-				lopment score by adopting more	
	peop	le-orie	nted policies and red	ucing so	cial discrimination.	
15.	The	most	important factor a	pplicable	e with high human development	
		itries is		1		1
	(A) (B)		num investment in s num investment in s			
	(C)		num investment in in			
	(D)		num investment in a			
16.				the med	ium level of human development	
			marked by	ing (D)	Environment related policies	1
	(A) (C)		opment related policies my oriented policies	(D)		
17.	Whi	ch one	of the following scor	re of hu	man development index shows the	
			ledium category?		-	1
	(A)	0.049	-	(B)	0.099	
	(C)	0.149		(D)	0.199	
C 4 /1	/1			Dama	0 o D	ГΛ



खण्ड – ख

प्रश्न संख्या 18 एवं 19 स्रोत-आधारित प्रश्न हैं।

 $(2\times3=6)$

1

18. निम्नलिखित अनुच्छेद को ध्यानपूर्वक पढ़िए और उसके नीचे दिए गए प्रश्नों के उत्तर लिखिए :

मुक्त व्यापार की स्थिति

व्यापार हेतु अर्थव्यवस्थाओं को खोलने का कार्य मुक्त व्यापार अथवा व्यापार उदारीकरण के रूप में जाना जाता है। यह कार्य व्यापारिक अवरोधों जैसे सीमा शुल्क को घटाकर किया जाता है। घरेलू उत्पादों एवं सेवाओं से प्रतिस्पर्धा करने के लिए व्यापार उदारीकरण सभी स्थानों से वस्तुओं और सेवाओं के लिए अनुमित प्रदान करता है।

भूमंडलीकरण और मुक्त व्यापार विकासशील देशों की अर्थव्यवस्थाओं को उन पर प्रतिकूल प्रतिबंध थोपते हुए तथा उन्हें विकास के समान अवसर न देकर बुरी तरह से प्रभावित कर सकते हैं । परिवहन एवं संचार तंत्र के विकास के साथ ही वस्तुएँ एवं सेवाएँ पहले की अपेक्षा तीव्र गित से एवं दूरस्थ क्षेत्रों तक पहुँच सकती हैं । किंतु मुक्त व्यापार को केवल संपन्न देशों के द्वारा ही बाज़ारों की ओर नहीं ले जाना चाहिए

बल्कि विकसित देशों को चाहिए कि वे अपने स्वयं के बाज़ारों को विदेशी उत्पादों से संरक्षित रखें। देशों को भी डंप की गई वस्तुओं से सतर्क रहने की आवश्यकता है, क्योंकि मुक्त व्यापार के साथ इस प्रकार की सस्ते मूल्य की डंप की गई वस्तुएँ घरेलू उत्पादकों को नुकसान पहुँचा सकती हैं।

- (18.1) 'व्यापार उदारीकरण' का अर्थ स्पष्ट कीजिए।
- (18.2) 'भूमंडलीकरण' और 'मुक्त व्यापार' ने विकासशील देशों की अर्थव्यवस्थाओं को किस प्रकार प्रभावित किया है ?
- (18.3) 'मुक्त व्यापार' के नकारात्मक प्रभाव से बचने के लिए विकासशील देशों को क्या करना चाहिए ? किन्हीं दो उपायों का उल्लेख कीजिए। $\frac{1}{2} + \frac{1}{2} = 1$

64/1/1 Page 10 ~



SECTION - B

Question Nos. 18 and 19 are Source Based Questions.

 $(2 \times 3 = 6)$

1

18. Read the following passage carefully and answer the questions that follow:

Case for Free Trade

The act of opening up economies for trading is known as free trade or trade liberalization. This is done by bringing down trade barriers like tariffs. Trade liberalization allows goods and services from everywhere to compete with domestic products and services.

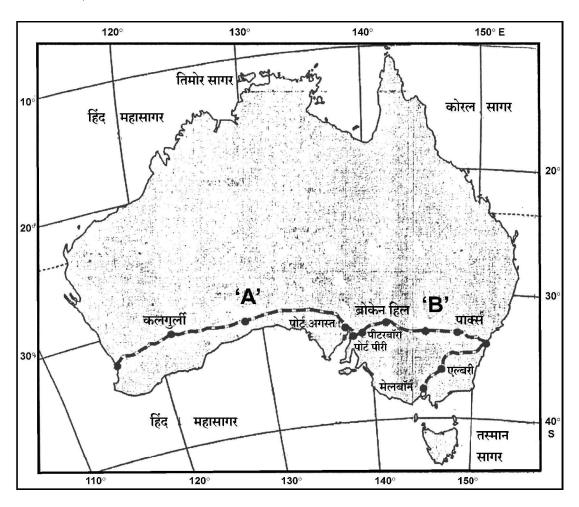
Globalisation along with free trade can adversely affect the economies of developing countries by not giving equal playing field by imposing conditions which are unfavourable. With the development of transport and communication systems goods and services can travel faster and farther than ever before. But free trade should not only let rich countries enter the markets, but allow the developed countries to keep their own markets protected from foreign products.

Countries also need to be cautious about dumped goods; as along with free trade dumped goods of cheaper prices can harm the domestic producers.

- (18.1) Explain the meaning of 'trade liberalisation'.
- (18.2) How have 'globalisation' and 'free trade' affected the economies of developing countries?
- (18.3) What should be done by the developing countries to protect from negative impact of 'free trade'? Mention any two steps. $\frac{1}{2} + \frac{1}{2} = 1$



'ऑस्ट्रेलियाई पारमहाद्वीपीय रेलमार्ग' मानचित्र का अध्ययन कीजिए और उसके नीचे दिए गए प्रश्नों के 19. उत्तर लिखिए:



(19.1) महाद्वीप के किस भाग में यह रेल-लाइन स्थित है ?

- (19.2) इस रेलमार्ग के स्टेशनों की पहचान कीजिए जो 'A' तथा 'B' के रूप में अंकित हैं। $\frac{1}{2} + \frac{1}{2} = 1$
- (19.3) इस रेलमार्ग के सबसे पूर्व और सबसे पश्चिम में स्थित सिरे के स्टेशनों के नाम लिखिए । $\frac{1}{2} + \frac{1}{2} = 1$

नोट : निम्नलिखित प्रश्न केवल दृष्टिबाधित परीक्षार्थियों के लिए प्रश्न संख्या 19 के स्थान पर है।

'ऑस्ट्रेलियाई पारमहाद्वीपीय रेलमार्ग' की किन्हीं तीन विशेषताओं का वर्णन कीजिए।

3

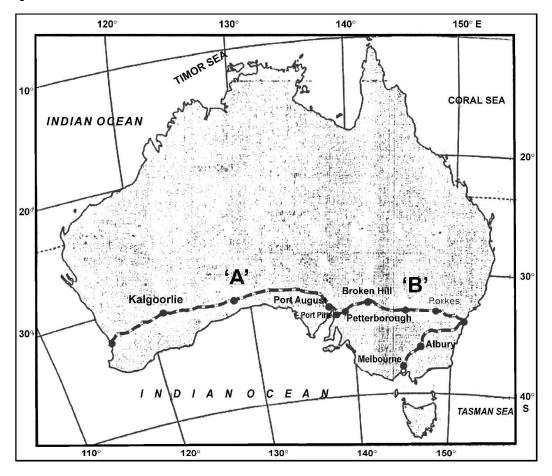
1



1

3

19. Study the map of 'Australian Trans-Continental Railway' and answer the questions that follow:



- (19.1) In which part of the continent this railway line is located?
- (19.2) Identify the stations of this railway marked as 'A' and 'B'. $\frac{1}{2} + \frac{1}{2} = 1$
- (19.3) Write the names of stations located at the easternmost and westernmost end of this railway.

 1/2 + 1/2 = 1

Note: The following question is for Visually Impaired Candidates only in lieu of Question No. 19.

19. Describe any three characteristics of the 'Australian Trans-Continental Railway'.

64/1/1 Page 13 \sim P.T.O.



खण्ड – ग

				•					
प्रश्न	संख्या	20 से 23 ल	ाघु-उत्तरीय प्रकार के <u>प्र</u>	प्रश्न हैं।		(4	\times 3 = 12)		
20.	(a)	"प्रकृति अं	ौर मनुष्य जटिलता से	आपस में जुड़े हुए हैं । अथवा	" इस कथन का विश्त	नेषण कीजिए।	3		
	(b)	"मनष्य प्रव	कृति प्रदत्त अवसरों का		इस कथन का विश्लेष	ण कीजिए ।	3		
21.	` /	•	[.] य बाज़ार केन्द्रों में उदा				3		
41.					·				
22.			षणीय विकास के लि	ए ऊर्जा के अपरंपराग	ात स्रोतों का उपयोग	क्यों करना चार्	•		
	-		याख्या कीजिए।				3		
23.	निम्न	लिखित तालि	का का ध्यानपूर्वक अध	ययन कीजिए और उसर	के नीचे दिए गए प्रश्नों	का उत्तर लिखिए	1 3		
			भारत – नगरीव	करण की प्रवृत्तियाँ 19	61-2011				
		वर्ष	नगरों/नगरीय	नगरीय जनसंख्या	कुल नगरीय	दशकीय वृद्धि			
			संकुलों की संख्या	(हज़ारों में)	जनसंख्या का %	(%)			
		1961	2,365	78,936.6	17.97	26.41			
		1971	2,590	1,09,114	19.91	38.23			
		1981	3,378	1,59,463	23.34	46.14			
		1991	4,689	2,17,611	25.71	36.47			
		2001	5,161	2,85,355	27.78	31.13			
		2011	6,171	3,77,000	31.16	31.08			
	(23	.2) भारत में	नगणना वर्ष में नगरीय नगरीय जनसंख्या की निरंतर बढ़ती हुई नगरे	बढ़ती हुई प्रवृत्ति की व	त्र्याख्या कीजिए।	दंज का गइ हं ?			
				खण्ड – घ					
प्रश्न	पंख्या	24 से 28 दी	र्घ–उत्तरीय प्रकार के !	प्रश्न हैं ।		(5	$\times 5 = 25)$		
24.		ावास और उ लेषण कीजिए	त्प्रवास शब्दों को पा ।	रेभाषित कीजिए । वि	वेश्व में जनांकिकीय		त का 2 + 3 = 5		
25.							है।" 5		
	(b)		कार्य नगरीय एवं औ न्यायोचित ठहराइए ।		नीप किया जाता है ।	" उदाहरणों सहि	त इस 5		
26.	(a)		त्र नियोजन' का अर्थ ता का विश्लेषण कीजि	ए।	कास के लिए 'लध्		ा' की 1 + 4 = 5		
	(b)		नियोजन' का अर्थ 'के परिणामों का मूल्य		मौर क्षेत्र में 'समन्वि		वेकास 1 + 4 = 5		
64/1	/1		Page 14						



SECTION - C

SECTION – C								
estio	n Nos.	20 to 23 are Sl	nort Answer Ty _l	pe Questions.	(4 ×	3 = 12)		
(a)	"Natu	re and human aı	•	wined." Analys	e the statemer	nt. 3		
<i>a</i> >	// T T	.			1 1	,,		
(b)		_		inities provid	ed by natui	re." 3		
D : 00								
Diff	terentia	te between rura	il and urban mark	teting centres	with example	s. 3		
					ed in India			
sus	tainable	e development ?	Explain with exa	mples.		3		
Stu	dy the f	_		_	ns that follow	7: 3		
Г	V		·		D 1			
	rear							
		10 W 1157 C 115	Thousands)	ropulation	(%)			
	1961	2,365	78,936.6	17.97	26.41			
	1971	2,590	1,09,114	19.91	38.23			
	1981	3,378	1,59,463	23.34	46.14			
-	1991	4,689	2,17,611	25.71	36.47			
-		5,161	2,85,355	27.78	31.13			
	2011	6,171	3,77,000	31.16	31.08			
(23.		•	ar, the decennial g	growth of urba	n population	is		
(00		O	·		T., 1'.			
•	-		•			ia ia		
(20.	.6) 1 111 0.				towns in ma	ια.		
, •	NT	044 00 T			/=	5 05)		
estio	n Nos.	24 to 28 are Lo	ong Answer Typ	e Questions.	(5 ×	5 = 25)		
Def	ine the	terms immig	ration and emig	ration. Analys	se demograp	hic		
trar	nsitions	theory in the w	orld.		2	+3=5		
(a)					in location			
	mausi	tries. Justily tr		examples.		5		
(b)		'Dairy farming is practised mainly near urban and industrial centres.' Justify the statement with examples. 5						
(a)						of $+4=5$		
(b)						$ \begin{array}{c} \text{of} \\ +4 = 5 \end{array} $		
	(a) (b) Diff Wh sus Stu (23. (23. (23. (23. (23. (23. (23. (23	(a) "Natural (b) "Human Analy Differential Why should sustainable Study the feature of the study of the	(a) "Nature and human and (b) "Human beings utile Analyse the statement Differentiate between rural Why should non-convention sustainable development? Study the following table of India - Trend Year Number of Towns/UAs 1961 2,365 1971 2,590 1981 3,378 1991 4,689 2001 5,161 2011 6,171 (23.1) In which census year the highest. (23.2) Explain the increase (23.3) Analyse the continuous estion Nos. 24 to 28 are Long the terms immigent transitions theory in the word (a) "The cost of transprindustries." Justify the second (a) Explain the meaning transition transition transition transition transi	(a) "Nature and human are intricately inter- OR (b) "Human beings utilize the opportu- Analyse the statement. Differentiate between rural and urban mark Why should non-conventional sources of sustainable development? Explain with exa Study the following table carefully and answ India - Trends of Urbanisation Year Number of Urban Population (in Thousands) 1961 2,365 78,936.6 1971 2,590 1,09,114 1981 3,378 1,59,463 1991 4,689 2,17,611 2001 5,161 2,85,355 2011 6,171 3,77,000 (23.1) In which census year, the decennial state highest. (23.2) Explain the increasing trend of urban (23.3) Analyse the continuous increasing trend of urban (23.3) Analyse the continuous increasing trend of urban (23.3) Analyse the continuous increasing trend of urban (23.4) "The cost of transport plays an in industries." Justify the statement with OR (b) 'Dairy farming is practised mainly centres.' Justify the statement with example of transport of	(a) "Nature and human are intricately inter-wined." Analys OR (b) "Human beings utilize the opportunities provide Analyse the statement. Differentiate between rural and urban marketing centres of Why should non-conventional sources of energy be use sustainable development? Explain with examples. Study the following table carefully and answer the question India - Trends of Urbanisation 1961-2011 Year Number of Urban % of Total Population (in Population Thousands)	(a) "Nature and human are intricately inter-wined." Analyse the statement OR (b) "Human beings utilize the opportunities provided by natural Analyse the statement. Differentiate between rural and urban marketing centres with example Why should non-conventional sources of energy be used in India sustainable development? Explain with examples. Study the following table carefully and answer the questions that follow India - Trends of Urbanisation 1961-2011 Towns/UAs Population (in Thousands) % of Total Growth (%) 1961 2,365 78,936.6 17.97 26.41 1971 2,590 1,09,114 19.91 38.23 1981 3,378 1,59,463 23.34 46.14 1991 4,689 2,17,611 25.71 36.47 2001 5,161 2,85,355 27.78 31.13 2011 6,171 3,77,000 31.16 31.08 (23.1) In which census year, the decennial growth of urban population in the highest. (23.2) Explain the increasing trend of urban population in India. (23.3) Analyse the continuous increasing trend of number of towns in India. SECTION - D estion Nos. 24 to 28 are Long Answer Type Questions. (5 × OR (b) 'Dairy farming is practised mainly near urban and industry centres.' Justify the statement with examples. (a) "The cost of transport plays an important role in location industries." Justify the statement with examples. OR (b) 'Dairy farming is practised mainly near urban and industry centres.' Justify the statement with examples. OR (b) 'Dairy farming is practised mainly near urban and industry centres.' Justify the statement with examples. OR (b) 'Dairy farming is practised mainly near urban and industry centres.' Justify the statement with examples. OR (b) 'Dairy farming is practised mainly near urban and industry centres.' Justify the statement with examples. OR (b) 'Dairy farming is practised mainly near urban and industry centres.' Justify the statement with examples. OR (c) 'Dairy farming is practised mainly near urban and industry centres.' Justify the statement with examples. OR (b) 'Explain the meaning of 'target area planning'. Analyse the need 'target area planning' for develo		



27.	(a)	"भारतीय रेल ने माल एवं यात्री परिवहन को सुगम बनाने के साथ आर्थिक वृद्धि में भी योगदान दिया है।" उपयुक्त तर्कों के साथ इस कथन की पुष्टि कीजिए।	5
		अथवा	
	(b)	"सफल अंतर्राष्ट्रीय व्यापार के लिए भारतीय पत्तनों का निरंतर विकास हो रहा है।" उपयुक्त तर्कों द्वारा इस कथन की पुष्टि कीजिए।	5
28.	(a)	किशोर एवं युवाओं के समग्र विकास के लिए भारत की 'राष्ट्रीय युवा नीति' का मूल्यांकन कीजिए।	5
		अथवा	
	(b)	भारत में किशोर एवं युवाओं के समग्र विकास के लिए उपाय सुझाइए।	5
		खण्ड – ङ	
प्रश्न र	संख्या १	29 एवं 30 मानचित्र आधारित प्रश्न हैं। $(2 imes 5 = 1)$	L 0)
29.	के रू	ाए विश्व के राजनीतिक रेखा–मानचित्र में सात भौगोलिक लक्षणों को A,B,C,D,E,F और G प में अंकित किया गया है। निम्नलिखित जानकारी की सहायता से किन्हीं पाँच की पहचान कीजिए उनके सही नाम उनके समीप खींची गई रेखाओं पर लिखिए : $5 imes1$	= 5
	A.	एक प्रमुख समुद्री-पत्तन	
	В.	एक प्रमुख वायु-पत्तन	
	C.	एक आंतरिक जल-मार्ग	
	D.	चलवासी पशुचारण का एक प्रमुख क्षेत्र	
	E.	वाणिज्य पशुधन पालन का एक प्रमुख क्षेत्र	
	F.	विस्तृत वाणिज्य अनाज कृषि का एक प्रमुख क्षेत्र	
	G.	मिश्रित कृषि का एक प्रमुख क्षेत्र	
64/1	./1	Page 16 ~	



27. (a) "Indian Railways have facilitated the movement of both freight and passengers and contributed to the growth of economy." Support the statement with suitable arguments.

5

OR

(b) "Indian ports have continuously been growing for successful international trade." Support the statement with suitable arguments.

5

28. (a) Evaluate the 'National Youth Policy of India' for overall development of youths and adolescents.

5

OR

(b) Suggest the measure for overall development of youths and adolescents in India.

5

SECTION - E

Question Nos. 29 and 30 are Map Based Questions.

 $(2 \times 5 = 10)$

- 29. On the given political outline Map of the World, seven geographical features have been marked as A, B, C, D, E, F and G. Identify any **five** with the help of following information and write their correct names on the lines drawn near them:

 5 × 1 = 5
 - A. A major sea-port
 - B. A major airport
 - C. An inland waterway
 - D. A major area of nomadic herding
 - E. A major area of commercial livestock rearing
 - F. A major area of extensive commercial grain farming
 - G. A major area of mixed farming



64/1	l/1	Page 18 ~					
	30.7	र उस स्थान का नाम लिखिए जहाँ कर्नाटक में अंतर्राष्ट्रीय वायु-पत्तन स्थित है।					
	30.6	B महाराष्ट्र में स्थित लौह-अयस्क खनन केन्द्र का नाम लिखिए।					
	30.5	मध्य प्रदेश में स्थित मैंगनीज खनन केन्द्र का नाम लिखिए।					
	30.4	! झारखण्ड में स्थित ताँबा खनन केन्द्र का नाम लिखिए ।					
	30.3	उस स्थान का नाम लिखिए जहाँ गुजरात में प्रमुख समुद्री-पत्तन स्थित है।					
	30.2	र गन्ना उत्पादन में अग्रणी राज्य का नाम लिखिए।					
	30.1	न्यूनतम जनसंख्या घनत्व (2011) वाले राज्य का नाम लिखिए।					
		पाँच के उत्तर दीजिए : $5 \times 1 = 5$	5				
	नोट :	निम्नलिखित प्रश्न केवल दृष्टिबाधित परीक्षार्थियों के लिए प्रश्न संख्या 30 के स्थान पर हैं । किन्हीं					
	30.7	⁷ कर्नाटक में एक अंतर्राष्ट्रीय वायु–पत्तन					
	30.6	महाराष्ट्र में लौह-अयस्क खनन का एक केन्द्र					
	30.5	मध्य प्रदेश में मैंगनीज खनन का एक केन्द्र					
	30.4						
	30.3	3 . 3 . 3 .					
	30.2						
	30.1						
	•	क चिह्नों द्वारा अंकित कीजिए और उनके नाम लिखिए : $5 imes 1 = 5$)				
30.	• •	ाये भारत के राजनीतिक रेखा-मानचित्र में निम्नलिखित सात भौगोलिक लक्षणों में से किन्हीं पाँच को					
	29.7	अफ्राका के मित्रित कृषि क्षेत्र का नाम लिखिए ।					
	29.6 29.7						
	29.5 29.6						
	29.4	लिखिए । १ एशियाई प्रायद्वीप का नाम लिखिए जहाँ पर चलवासी पशुचारण किया जाता है ।					
	29.3						
	29.2	, , , , , , , , , , , , , , , , , , , ,					
	29.1						
		पाँच के उत्तर दीजिए : $5 \times 1 = 5$,				
	नाट :	ानम्नालाखत प्रश्न कवल दृष्टिषावित पराक्षाविया के लिए प्रश्न संख्या 29 के स्थान पर है। किन्हा					



Note: The following questions are for Visually Impaired Candidates only in lieu of Question No. 29. Answer <u>any five</u>.

 $5 \times 1 = 5$

- 29.1 Name the major seaport of South Africa.
- 29.2 Name the major airport of Australia.
- 29.3 Name the inland waterway that connects Atlantic Ocean and Pacific Ocean.
- 29.4 Name the Asian peninsula where nomadic herding is practiced.
- 29.5 Name the major area of commercial livestock rearing of South America.
- 29.6 Name the area of extensive commercial grain farming of Australia.
- 29.7 Name an area of mixed farming of Africa.
- 30. On the given political outline map of India, locate and label any **five** of the following seven geographical features with appropriate symbols: $5 \times 1 = 5$
 - 30.1 The state with the lowest population density (2011).
 - 30.2 The state leading in the production of sugarcane.
 - 30.3 A major sea port in Gujarat.
 - 30.4 A copper mining centre in Jharkhand.
 - 30.5 A manganese mining centre in Madhya Pradesh.
 - 30.6 An Iron-ore mining centre in Maharashtra.
 - 30.7 An international airport in Karnataka.

Note: The following questions are for Visually Impaired Candidates only in lieu of Question No. 30. Answer any five.

 $5 \times 1 = 5$

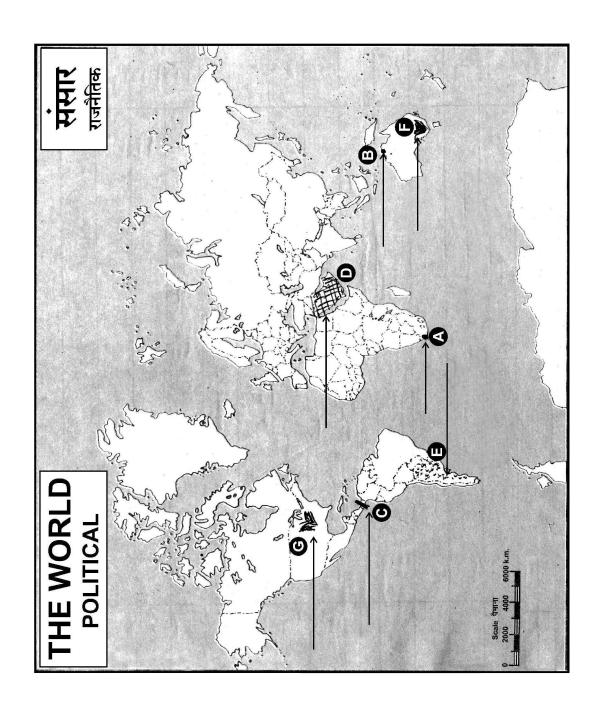
- 30.1 Name the state with the lowest population density (2011).
- 30.2 Name the leading state of sugarcane production.
- Name the place where major sea port is located in Gujarat.
- Name the copper mining centre located in Jharkhand.
- 30.5 Name the manganese mining centre located in Madhya Pradesh.
- 30.6 Name the Iron-ore mining centre located in Maharashtra.
- 30.7 Name the place where international airport is located in Karnataka.

64/1/1 Page 19 ~ P.T.O.



--- Cut Here --------- Cut Here

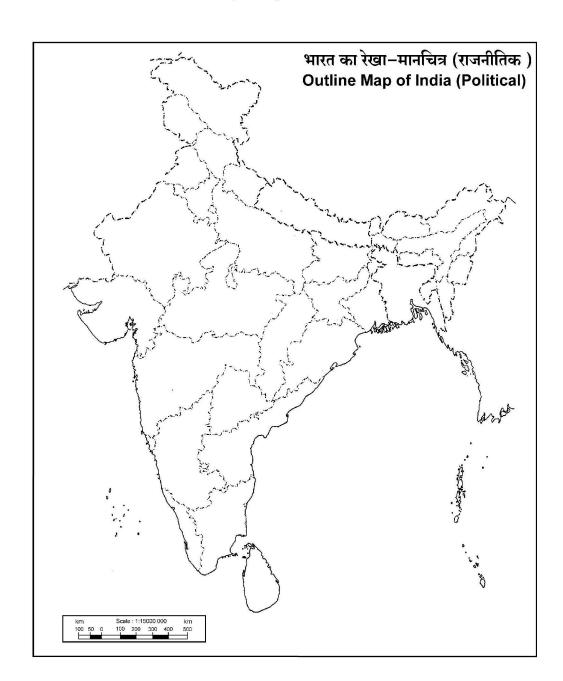
प्रश्न सं. **29** के लिए मानचित्र Map for Q. No. **29**







प्रश्न सं. **30** के लिए मानचित्र Map for Q. No. **30**



64/1/1 Page 23 ~

