collegebatch.com

Series BCDA1/2

SET~2

प्रश्न-पत्र कोड
Q.P. Code **59/2/2**

रोल नं.
Roll No.

परीक्षार्थी प्रश्न-पत्र कोड को उत्तर-पुस्तिका के मुख-पृष्ठ पर अवश्य लिखें ।
Candidates must write the Q.P. Code on the title page of the answer-book.

	नोट		**NOTE**
(I)	कृपया जाँच कर लें कि इस प्रश्न-पत्र में मुद्रित पृष्ठ **11** हैं ।	(I)	*Please check that this question paper contains **11** printed pages.*
(II)	प्रश्न-पत्र में दाहिने हाथ की ओर दिए गए प्रश्न-पत्र कोड को परीक्षार्थी उत्तर-पुस्तिका के मुख-पृष्ठ पर लिखें ।	(II)	*Q.P. Code given on the right hand side of the question paper should be written on the title page of the answer-book by the candidate.*
(III)	कृपया जाँच कर लें कि इस प्रश्न-पत्र में **13** प्रश्न हैं ।	(III)	*Please check that this question paper contains **13** questions.*
(IV)	**कृपया प्रश्न का उत्तर लिखना शुरू करने से पहले, उत्तर-पुस्तिका में प्रश्न का क्रमांक अवश्य लिखें ।**	(IV)	***Please write down the serial number of the question in the answer-book before attempting it.***
(V)	इस प्रश्न-पत्र को पढ़ने के लिए 15 मिनट का समय दिया गया है । प्रश्न-पत्र का वितरण पूर्वाह्न में 10.15 बजे किया जाएगा । 10.15 बजे से 10.30 बजे तक छात्र केवल प्रश्न-पत्र को पढ़ेंगे और इस अवधि के दौरान वे उत्तर-पुस्तिका पर कोई उत्तर नहीं लिखेंगे ।	(V)	*15 minute time has been allotted to read this question paper. The question paper will be distributed at 10.15 a.m. From 10.15 a.m. to 10.30 a.m., the students will read the question paper only and will not write any answer on the answer-book during this period.*

राजनीति विज्ञान

POLITICAL SCIENCE

निर्धारित समय : 2 घण्टे | *अधिकतम अंक : 40*

Time allowed : 2 hours | *Maximum Marks : 40*

collegebatch.com

सामान्य निर्देश :

निम्नलिखित निर्देशों को बहुत सावधानी से पढ़िए और उनका सख़्ती से पालन कीजिए :

(i) *इस प्रश्न-पत्र में कुल **13** प्रश्न हैं । **सभी** प्रश्न अनिवार्य हैं ।*

(ii) *इस प्रश्न-पत्र में **तीन** खण्ड हैं – **खण्ड क, ख** और **ग** ।*

(iii) ***खण्ड क** में 8 प्रश्न (प्रश्न संख्या **1** से **8**) **2** अंक के हैं । इन प्रश्नों का उत्तर 50 शब्दों के भीतर पूरा किया जाना चाहिए ।*

(iv) ***खण्ड ख** में 3 प्रश्न (प्रश्न संख्या **9** से **11**) **4** अंक के हैं । इन प्रश्नों का उत्तर 100 शब्दों के भीतर पूरा किया जाना चाहिए । मानचित्र आधारित प्रश्नों के उत्तर तदनुसार दिए जाने चाहिए ।*

(v) ***खण्ड ग** में 2 प्रश्न (प्रश्न संख्या **12** एवं **13**) **6** अंक के हैं । इन प्रश्नों का उत्तर 170 शब्दों के भीतर पूरा किया जाना चाहिए ।*

(vi) *प्रश्न-पत्र में कोई समग्र विकल्प नहीं है । हालाँकि, कुछ प्रश्नों में आंतरिक विकल्प का चयन प्रदान किया गया है । इस प्रकार के प्रश्नों में से केवल एक ही प्रश्न का उत्तर लिखिए ।*

खण्ड क

1. 1971 के चुनाव के बाद आर्थिक संकट के लिए उत्तरदायी किन्हीं दो कारणों का विश्लेषण कीजिए । *2×1=2*

2. द्वितीय विश्व युद्ध के बाद यूरोपीय देशों के सामने आने वाली किन्हीं दो समस्याओं को उजागर कीजिए । *2×1=2*

3. 1975 में घोषित राष्ट्रीय आपातकाल के भारत के लोगों पर पड़े प्रभाव का आकलन कीजिए । *2*

4. दीनदयाल उपाध्याय द्वारा प्रतिपादित 'एकात्म मानवतावाद' का अर्थ स्पष्ट कीजिए । *2*

5. भारतीयों के खान-पान की आदतों पर वैश्वीकरण के किन्हीं दो प्रभावों को उजागर कीजिए । *2×1=2*

6. वैश्वीकरण के विरोध के किन्हीं दो कारणों का विश्लेषण कीजिए । *2×1=2*

collegebatch.com

General Instructions :

Read the following instructions very carefully and strictly follow them :

(i) *This question paper contains **13** questions. **All** questions are compulsory.*

(ii) *This question paper consists of **three** Sections – **Section A**, **B**, and **C**.*

(iii) ***Section A** has 8 questions (Questions no. **1** to **8**) of **2** marks each. Answers to these questions should be completed within 50 words each.*

(iv) ***Section B** has 3 questions (Questions no. **9** to **11**) of **4** marks each. Answers to these questions should be completed within 100 words each. Answers of MAP question should be attempted accordingly.*

(v) ***Section C** has 2 questions (Questions no. **12** and **13**) of **6** marks each. Answers to these questions should be completed within 170 words each.*

(vi) *There is no overall choice in the question paper. However, an internal choice has been provided in some questions. Only one of the choices in such questions have to be attempted.*

SECTION A

1. Analyse any two reasons that led to the economic crisis after the 1971 election. *2×1=2*

2. Highlight any two problems faced by the European countries after the Second World War. *2×1=2*

3. Assess the impact of national emergency, declared in 1975, on the people of India. *2*

4. Explain the meaning of 'Integral Humanism' as propounded by Deendayal Upadhyaya. *2*

5. Highlight any two effects of globalisation on the eating habits of the Indians. *2×1=2*

6. Analyse any two reasons for the resistance to globalisation. *2×1=2*

collegebatch.com

7. वैश्वीकरण के किन्हीं दो राजनीतिक परिणामों को उजागर कीजिए । $2\times1=2$

8. (क) 'आसियान' की स्थापना करने वाले किन्हीं चार देशों के नाम लिखिए । $4\times\frac{1}{2}=2$

अथवा

(ख) यूरोपीय संघ के किन्हीं चार सदस्य देशों के नाम लिखिए । $4\times\frac{1}{2}=2$

खण्ड ख

9. दक्षेस (SAARC) की सफलता का मूल्यांकन कीजिए । 4

10. मिलीजुली गठबन्धन की सरकारों का नेतृत्व करने वाले भारत के किन्हीं आठ प्रधान मंत्रियों के नाम लिखिए । $8\times\frac{1}{2}=4$

11.

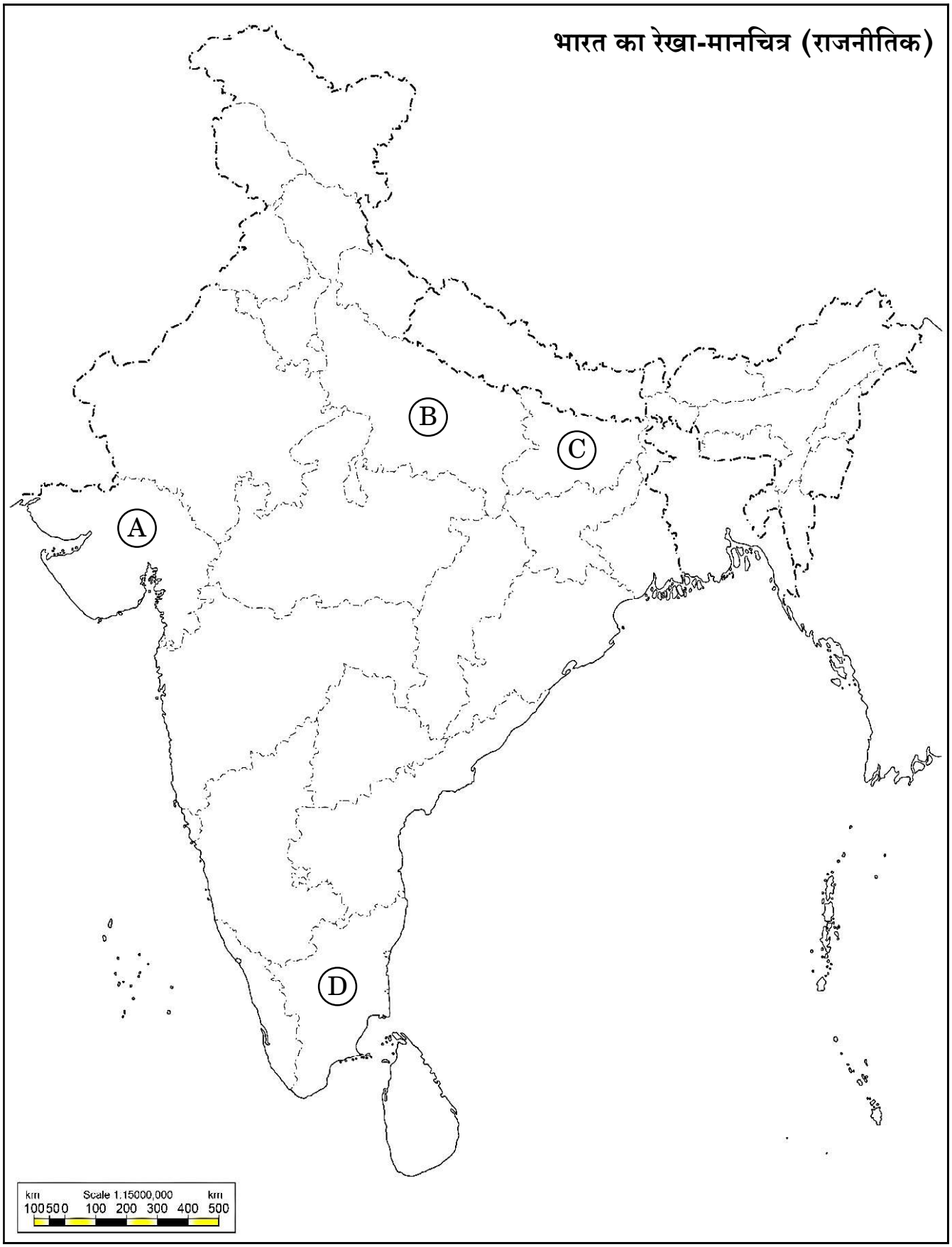

भारत के दिए गए राजनीतिक रेखा-मानचित्र (पृष्ठ 5 पर), में चार राज्यों को Ⓐ, Ⓑ, Ⓒ तथा Ⓓ के द्वारा अंकित किया गया है । नीचे दी गई जानकारी के आधार पर इन राज्यों की पहचान कीजिए और अपनी उत्तर-पुस्तिका में इनके सही नाम, प्रयोग की गई जानकारी की क्रम-संख्या तथा मानचित्र में दिया गया संबंधित अक्षर, नीचे दी गई तालिका के रूप में लिखिए :

प्रयोग की गई जानकारी की क्रम-संख्या	मानचित्र में संबंधित अक्षर	राज्य का नाम
(i)		
(ii)		
(iii)		
(iv)		

(i) वह राज्य जिससे मण्डल कमीशन के अध्यक्ष, बी.पी. मण्डल का सम्बन्ध था ।

(ii) वह राज्य जहाँ सोमनाथ मन्दिर स्थित है ।

(iii) वह राज्य जो श्रीलंका की जातीय समस्याओं से सर्वाधिक प्रभावित रहा ।

(iv) वह राज्य जहाँ बहुजन समाज पार्टी ने सरकार बनाई थी । $4\times1=4$

collegebatch.com

प्रश्न सं. 11 के लिए

collegebatch.com

7. Highlight any two political consequences of globalisation. $2\times1=2$

8. (a) Name any four countries that established 'ASEAN'. $4\times\frac{1}{2}=2$

OR

(b) Name any four member countries of the European Union. $4\times\frac{1}{2}=2$

SECTION B

9. Evaluate the success of SAARC. *4*

10. Name any eight Prime Ministers of India who led the coalition governments. $8\times\frac{1}{2}=4$

11.

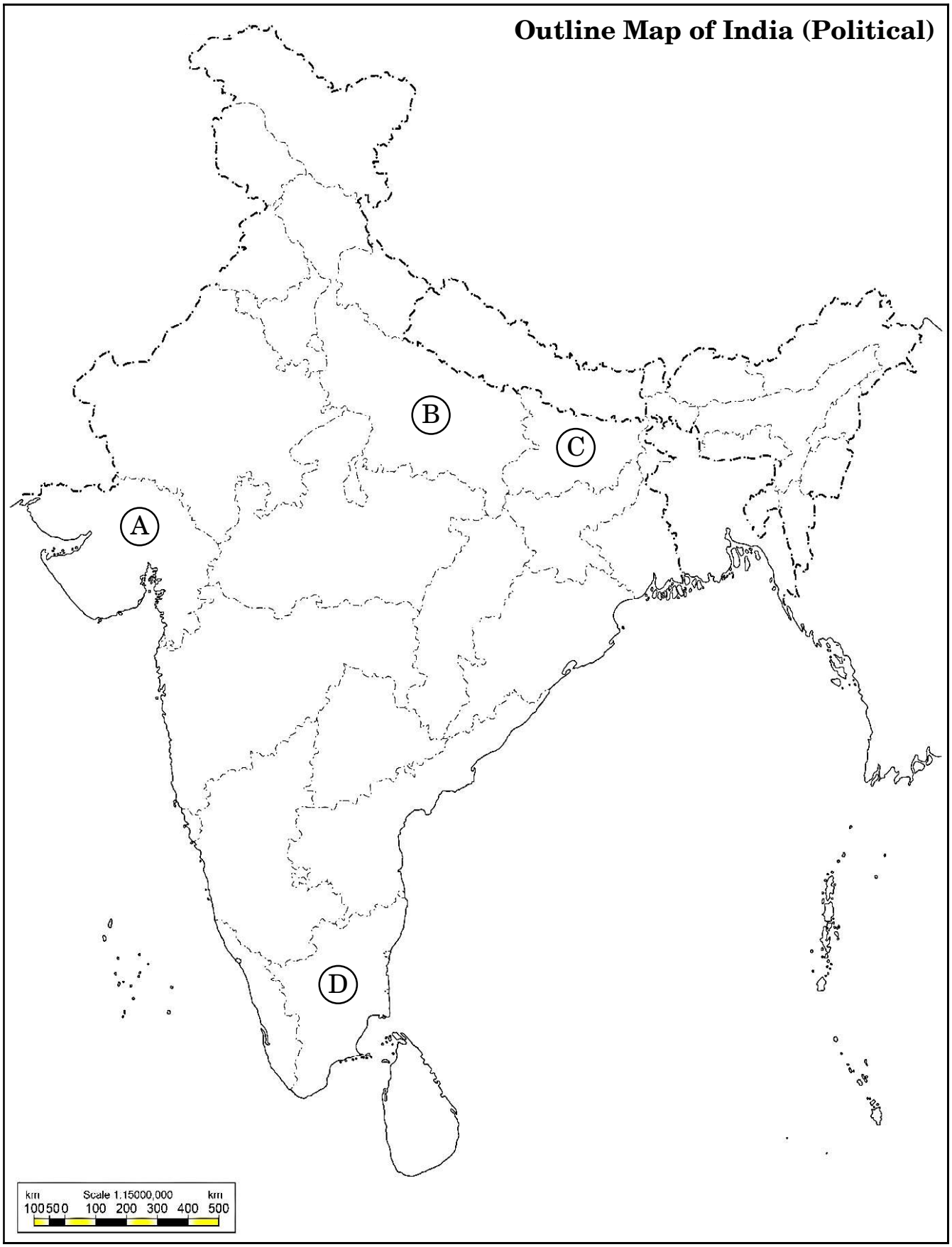

In the given political outline map of **India** (on page 7), four States have been marked as Ⓐ, Ⓑ, Ⓒ and Ⓓ. Identify these States on the basis of the information given below and write their correct names in your answer-book along with the respective serial number of the information used and the concerned alphabets given in the map as per the following format :

Serial number of the information used	Concerned alphabet in the map	Name of the State
(i)		
(ii)		
(iii)		
(iv)		

(i) The State to which B.P. Mandal, the Chairman of Mandal Commission, belonged.

(ii) The State where Somnath Temple is situated.

(iii) The State which was most concerned about the ethnic problems in Sri Lanka.

(iv) The State where Bahujan Samaj Party formed the government. $4\times1=4$

collegebatch.com

For question no. 11

collegebatch.com

नोट : *निम्नलिखित प्रश्न केवल* ***दृष्टिबाधित परीक्षार्थियों*** *के लिए प्रश्न संख्या 11 के स्थान पर हैं :*

(11.1) मण्डल कमीशन के अध्यक्ष रहे बी.पी. मण्डल, 1967 में किस राज्य से संसद सदस्य निर्वाचित हुए थे ?

(11.2) बहुजन समाज पार्टी को सबसे पहले किस राज्य में बड़ी सफलता मिली थी ?

(11.3) केन्द्र में बनी राष्ट्रीय मोर्चा की पहली गठबन्धन सरकार के प्रधानमंत्री का नाम लिखिए ।

(11.4) अन्य पिछड़े वर्गों के लिए आरक्षण नीति लागू करने वाले कर्पूरी ठाकुर किस राज्य के मुख्य मंत्री थे ? *4×1=4*

खण्ड ग

12. (क) भारत में 1971 के चुनाव परिणामों को प्रभावित करने वाले किन्हीं तीन कारकों को स्पष्ट कीजिए । *3×2=6*

अथवा

(ख) 1969 में काँग्रेस पार्टी के विभाजन के लिए उत्तरदायी किन्हीं तीन कारणों को स्पष्ट कीजिए । *3×2=6*

collegebatch.com

Note : *The following questions are for the* ***Visually Impaired Candidates*** *only, in lieu of Q. No. 11 :*

(11.1) From which State was B.P. Mandal elected as Member of Parliament in 1967, who later chaired the Mandal Commission ?

(11.2) In which State did Bahujan Samaj Party achieve a breakthrough for the first time ?

(11.3) Name the Prime Minister who headed the first coalition government of National Front at the Centre.

(11.4) Karpoori Thakur, the Chief Minister who introduced the policy of reservation for OBCs, belonged to which State ? *4×1=4*

SECTION C

12. (a) Explain any three factors that influenced the results of 1971 election in India. *3×2=6*

OR

(b) Explain any three reasons that led to the split in the Congress Party in 1969. *3×2=6*

collegebatch.com

13. (क) पाकिस्तान में लोकतंत्र क्यों सफल नहीं हो सका ? किन्हीं तीन कारणों का विश्लेषण कीजिए । *3×2=6*

अथवा

(ख) "एशिया के सभी देशों में लोकतंत्र के प्रति व्यापक समर्थन है ।" किन्हीं तीन देशों के उदाहरण लेकर कथन का समर्थन कीजिए । *3×2=6*

collegebatch.com

13. (a) Why could democracy not succeed in Pakistan ? Analyse any three reasons. *3×2=6*

OR

(b) "There is widespread support for democracy in all the Asian countries." Support the statement with examples from any three countries. *3×2=6*